ADIM ADIM
KAZANIM ODAKLI

YENİLENDİK

# 2. SINIF

# SORU BANKASI

# VIP TÜM DERSLER

MATEMATİK | TÜRKÇE | HAYAT BİLGİSİ | İNGİLİZCE

AKILLI TAHTA UYUMLU

BECERİ TEMELLİ - YENİ NESİL SORULAR
YENİ MÜFREDAT - PRATİK - ANLAŞILIR - ÖĞRETİCİ

editör yayınevi

# 2. SINIF
# TÜM DERSLER SORU BANKASI


**EDİTÖR**

Turgut MEŞE

**YAZAR**

Komisyon



Bütün hakları Editör Yayınevine aittir.
Yayıncının izni olmaksızın kitabın tümünün veya bir kısmının elektronik, mekânik yollarla ya da fotokopi yoluyla basımı, çoğaltılması ve dağıtımı yapılamaz.



**ISBN**

978-605-280-295-3

**SERTİFİKA NO**

40613

**KAPAK TASARIMI**

Editör Yayınevi asarım Eki

**SAY A TASARIMI**

Ed ör Yayınevi Dizgi Ekibi

**BASKI VE CİLT**

Özgür Web Matbaacılık

ANKARA



**İLETİŞİM**

İvedik Organize Sanayi Matbaacılar Sitesi
1518 Sok. Mat-Sit İş Merkezi No:2/20
Yenimahalle / ANKARA
Tel: 0 312 384 20 33 - 0 505 925 57 81
Fax: 0312 342 23 58
www.editoryayinevi.com

Kitap hakkında görüş ve önerileriniz için
WhatsApp hattımız: 05422620337


# ÖNSÖZ

Geleceğin Parlayan Yıldızları,

Bu kitap Milli Eğitim Bakanlığının belirlediği ders müfredatına uygun olarak hazırlandı. Derslerde daha başarılı ve aktif olmanızı sağlayan birçok özelliğe sahiptir. Bilginin yanı sıra mukayese, muhakeme ve yorum yeteneği kazanacaksınız.

Eğlenceli ve görsel içeriğiyle sizlere neşeli bir çalışma imkânı sunan bu kitap, geleceğe yönelik hayallerinizin ve ideallerinizin ilk basamağı olacak.

Editör Yayınevi, ilkokuldan ünive iteye eğitim a-tınızın her aşamasında yanınızd ola ktır.

Editör Yayınevi
www.editoryayinevi.com

## KULLANIM ŞEMASI

Yeşil numaralı sorular beceri temelli yeni nesil sorulardır.

**15.** Kavramlar arasında kapsadıkları anlam bakımından genel ya da özel anlam bildiren sözcükler vardır. Örneğin "eşya" sözcüğü genel anlamlı, "masa" sözcüğü özel anlamlıdır.

**Buna göre aşağıdakilerden hangisinde özelden genele sıralaması doğru verilmiştir?**

A) Canlı, Hayvan, Kuş, Serçe (Genel ↕ Özel)

B) Serçe, Canlı, Hayvan, Kuş (Genel ↕ Özel)

C) Serçe, Kuş, Canlı, Hayvan (Genel ↕ Özel)

D) Serçe, Kuş, Hayvan, Canlı (Genel ↕ Özel)

Mavi numaralı sorular kazanım sorularıdır.

**13.** "Olanları aktardı, sonra da gitti." **cümlesinde altı çizili kelimenin yakın anlamlısı aşağıdakilerden hangisinde vardır?**

A) Mesajını iletti ve sustu.
B) Tüm postaları almış.
C) Usulca gökyüzünü seyrediyordu.
D) Denizi, gözleri kapalı dinliyordu.


EDİTÖR YAYINEVİ

## İÇİNDEKİLER

### MATEMATİK


KAÇ TANE? . . . . . 9
ONLUK VE BİRLİKLER. . . . . 11
DESTE . . . . . 13
DÜZİNE . . . . . 15
NESNE SAYISINI TAHMİN EDELİM . . . . . 17
BASAMAK ADLARI . . . . . 19
BASAMAK DEĞERLERİ . . . . . 21
BİRER RİTMİK SAYALIM . . . . . 23
İKİŞER RİTMİK SAYALIM. . . . . 25
GERİYE DOĞRU İKİŞER RİTMİK SAYALIM . . . . 27
ÜÇER RİTMİK SAYALIM. . . . . 29
GERİYE DOĞRU ÜÇER RİTMİK SAYALIM. . . . . 31
DÖRDER RİTMİK SAYALIM . . . . . 33
BEŞER RİTMİK SAYALIM. . . . . 35
ONAR RİTMİK SAYALIM. . . . . 37
SAYI ÖRÜNTÜSÜ . . . . . 39
KARŞILAŞTIRALIM, SIRALAYALIM . . . . . 41
HANGİ ONLUĞA YAKIN . . . . . 43
ELDESİZ TOPLAMA İŞLEMİ YAPAL M . 45
ELDELİ TOPLAMA İŞLEM YAPA M . . . . . 47
ONLUK BOZMA AN ÇIKA MA İŞLEMİ YAPALIM. . . . . 49
ON UK BOZARAK ÇIKARMA İŞLEMİ YAPA IM . . . . . 53
ZİHİND N ÇIKARALIM. . . . . 57
GENEL DEĞERLENDİRME . . . . . 59
VERİLMEYEN TOPLANANI BULALIM . . . . . 61
TOPLAMI TAHMİN EDELİM . . . . . 63
ZİHİNDEN TOPLAYALIM . . . . . 65
TOPLAMA İŞLEMİ GEREKTİREN PROBLEMLERİ KURALIM VE ÇÖZELİM . . . . . 67
FARKI TAHMİN EDELİM. . . . . 71
TOPLAMA VE ÇIKARMA İŞLEMLERİ ARASINDAKİ İLİŞKİ . . . . . 73
EŞİT İŞARETİ . . . . . 75
TOPLAMA VE ÇIKARMA İŞLEMİ GEREKTİREN PROBLEMLERİ KURALIM VE ÇÖZELİM . . . . . 77
SIVILARI ÖLÇELİM VE KARŞILAŞTIRALIM. . . . 81
STANDART OLMAYAN SIVI ÖLÇÜ BİRİMLERİYLE PROBLEM ÇÖZELİM . . . . . 83
GENEL DEĞERLENDİRME . . . . . 85
GEOMETRİK ŞEKİLLERİ SINIFLANDIRALIM . . . . . 87
GEOMETRİK ŞEKİLLERLE YAPILAR OLUŞTURALIM . . . . . 89
GEOMETRİK CİSİMLERİ ÖĞRENELİM . . . . . 91
YER, YÖN VE HAREKET . . . . . 95
SİMETRİ. . . . . 7
GEOMETRİK ÖRÜNTÜ. . . . . 9
ÖRÜNTÜ OLUŞTURALIM . . . . . 101
GENEL DEĞERLEND ME . . . . . 103
TEKRARLI TO LAMA İŞ EMİ APALIM. . . . . 105
ÇARPMA İŞ EMİNİ Ö RENELİM . . . . . 107
ÇARP M TABLO U . . . . . 111
ÇA PMA İŞLEMİNDE 1 VE 0 SAYILARI. . . . . 113
GRUPLAYALIM, PAYLAŞTIRALIM. . . . . 115
ÇARPMA İŞLEMİ GEREKTİREN PROBLEMLER ÇÖZELİM . . . . . 117
BÖLME İŞLEMİNİ ÖĞRENELİM . . . . . 121
GENEL DEĞERLENDİRME . . . . . 127
BÜTÜN YARIM VE ÇEYREK . . . . . 129
SAAT KAÇ? . . . . . 131
DAKİKA, SAAT, GÜN, HAFTA, AY VE MEVSİMLER. . . . . 133
ZAMAN PROBLEMLERİ ÇÖZELİM . . . . . 135
PARALARIMIZ ARASINDAKİ İLİŞKİ - PARALARIMIZI KARŞILAŞTIRALIM . . . . . 139
PARALARIMIZLA İLGİLİ PROBLEM ÇÖZELİM . . . . . 141
GENEL DEĞERLENDİRME . . . . . 145
ÇETELE VE SIKLIK TABLOSU . . . . . 147
NESNE VE ŞEKİL GRAFİKLERİ . . . . . 149
STANDART OLMAYAN ÖLÇÜ BİRİMLERİ İLE UZUNLUK ÖLÇME . . . . . 151
AĞAÇ ŞEMASI . . . . . 153
UZUNLUK UZUNLUK ÖLÇME ARAÇLARI . . . . 155


EDİTÖR YAYINEVİ

UZUNLUKLARI ÖLÇELİM . . . . . 157
UZUNLUK MODELLERİ YAPALIM. . . . . 159
UZUNLUK PROBLEMLERİ ÇÖZELİM . . . . . 161
NESNELERİ STANDART ARAÇLARLA TARTALIM VE KARŞILAŞTIRALIM . . . . . 165
KÜTLE ÖLÇÜ BİRİMLERİ. . . . . 167
GENEL DEĞERLENDİRME . . . . . 171

## TÜRKÇE

HARF - ALFABE. . . . . 175
ALFABETİK SIRALAMA . . . . . 177
HECEDEN KELİMEYE . . . . . 179
KELİMELERİN SÖZLÜK ANLAMI . . . . . 181
KİTAPLARDAKİ TEMEL BÖLÜMLER . . . . . 183
OKUMA ANLAMA (ŞİİR) . . . . . 185
GENEL DEĞERLENDİRME . . . . . 187
ZIT ANLAMLI KELİMELER . . . . . 189
NOKTA (.) . . . . . 191
METİN GÖRSEL İLİŞKİSİ - BEDEN DİLİ . . . . 193
CÜMLE OLUŞTURMA - ANLAMLI KURALLI CÜMLE . . . . . 195
VİRGÜL . . . . . 197
OKUMA ANLAMA HİKÂY ) . . . . . 199
GEN DEĞERLENDİRME . . . . . 201
EŞ ANLAMLI KELİMELER . . . . . 203
BÜY K HARFLERİN KULLANIMI . . . . . 205
5N 1K . . . . . 207
ÜNLEM . . . . . 209
SORU EKİ “Mİ” - SORU İŞARETİ (?) . . . . . 211
GÖRSELDEN CÜMLE OLUŞTURMA . . . . . 213
OKUMA ANLAMA (MASAL) . . . . . 215
GENEL DEĞERLENDİRME . . . . . 217
KİŞİ ÖZELLİKLERİ VE DUYGU BİLDİREN İFADELER . . . . . 219
KISA ÇİZGİ (-) . . . . . 221
SATIR SONUNA SIĞMAYAN KELİMELER . . . 223
HİKÂYE UNSURLARI . . . . . 225
KONUŞMA ÇİZGİSİ (—) . . . . . 227
ÖZDEYİŞLER . . . . . 229
OKUMA ANLAMA (FIKRA) . . . . . 231
GENEL DEĞERLENDİRME . . . . . 233
OLAYLARIN OLUŞ SIRASI . . . . . 235
YAZIMI KARIŞTIRILAN KELİMELER . . . . . 237
KELİMELERİN ÇAĞRIŞIMLARI. . . . . 239
CÜMLE TAMAMLAMA. . . . . 241
KARŞILAŞTIRMA CÜMLELERİ . . . . . 243
SORU CÜMLESİ . . . . . 245
OKUMA ANLAMA (BİLGİ VEREN METİN). . . . 247
GENEL DEĞERLENDİRME . . . . . 24
METİN TÜRLERİ (ŞİİR - DÜZYAZI) . . . . 51
ADLAR VE ÖZEL ADLAR . . . . . 53
EK ALMIŞ KELİMELER . . . . . 255
KESME İŞARETİ ’) . . . . . 257
TARİHL RİN YAZIM . . . . . 259
A SÖZLERİ . . . . . 261
OKUMA NLAMA (TEKERLEME) . . . . . 263
GENEL DEĞERLENDİRME . . . . . 265
DEYİMLER. . . . . 267
KONU - BAŞLIK. . . . . 269
EŞ SESLİ KELİMELER. . . . . 271
VARLIKLARIN ÖZELLİKLERİNİ BELİRTEN KELİMELER . . . . . 273
GERÇEK VE HAYAL ÜRÜNÜ İFADELER . . . . 275
BİLMECELER . . . . . 277
OKUMA ANLAMA (BİLGİ VEREN METİN). . . . 279
GENEL DEĞERLENDİRME . . . . . 281
YÖNERGELER - GÖRSELLERDE ÇAĞRIŞIM. . . . . 283
BENZERLİK - FARKLILIK . . . . . 285
SEBEP - SONUÇ CÜMLELERİ . . . . . 287
TRAFİK İŞARETLERİ VE LEVHALARI . . . . . 289
FORM DOLDURMA - KONUŞMA VE DİNLEME KURALLARI . . . . . 291
METİNLERİ KARŞILAŞTIRMA. . . . . 293
OKUMA ANLAMA (ÖYKÜ) . . . . . 295
GENEL DEĞERLENDİRME . . . . . 297

EDİTÖR YAYINEVİ

## HAYAT BİLGİSİ


KENDİMİZİ TANITIYORUZ . . . . . 301
HEPİMİZ FARKLIYIZ . . . . . 302
DERS PROGRAMIM . . . . . 303
GÖRÜŞLERİM DEĞERLİDİR . . . . . 304
OKULUMUZ . . . . . 305
ÖZENLİ KULLANIYORUZ . . . . . 306
GRUP ÇALIŞMASINDAYIZ . . . . . 307
KENDİMİ İFADE EDİYORUM - CAN KULAĞI . . . . . 308
OYUN OYNUYORUZ . . . . . 309
İHTİYAÇLARIMIZ, İSTEKLERİMİZ . . . . . 310
GENEL DEĞERLENDİRME . . . . . 311
AKRABALARIMIZ - BİRBİRİMİZİ SEVİYORUZ . . . . . 313
EV ADRESİMİZ . . . . . 314
HERKESİN BİR GÖREVİ VAR - BENİM DE DÜŞÜNCELERİM VAR . . . . . 315
GEREKSİZ KULLANMAYALIM . . . . . 316
YARDIMSEVER OLMAK . . . . . 317
PLANLIYIM, BAŞARILIYIM . . . . . 318
ÖNCELİKLERİMİ BELİRLİYO UM . . . . . 319
GENEL DEĞERLENDİRME . . . . . 321
SAĞLIĞIMIZ İÇİN . . . . . 323
DENGE İ BE ENİY RUM . . . . . 324
YEMEKTEY Z . . . . . 325
TEMİZ ÇE RE, SAĞLIKLI HAYAT . . . . . 326
SAĞLIĞIMIZ İÇİN ÇALIŞANLAR . . . . . 327
MEVSİMİNE UYGUN TÜKETİYORUM . . . . . 328
MEVSİMİNE UYGUN GİYİNİYORUM . . . . . 329
GENEL DEĞERLENDİRME . . . . . 331
ULAŞIM ARAÇLARI . . . . . 333
YOLCULUK YAPIYORUZ . . . . . 334
YARDIM EDİYORUZ . . . . . 335
ACİL BİR DURUM VAR . . . . . 336
DİKKATLİ KULLANIYORUZ . . . . . 337
GÜVENLİ YERLERDE OYNUYORUZ . . . . . 338
GENEL DEĞERLENDİRME . . . . . 339
ÜLKEMİZİN YERİNİ ÖĞRENİYORUZ . . . . . 341
BAYRAĞIMIZ VE İSTİKLÂL MARŞI'MIZ . . . . . 342
ATATÜRK'ÜN ÇOCUKLUĞU . . . . . 343
MİLLÎ GÜN VE MİLLÎ BAYRAMLARIMIZ . . . . . 345
DİNÎ BAYRAMLARIMIZ . . . . . 346
KÜLTÜREL ÖGELERİMİZ - MİSAFİRLERİMİZ . . . . . 347
ÜRETTİKLERİMİZ . . . . . 348
GENEL DEĞERLENDİRME . . . . . 349
CANLILAR NE İSTER? . . . . . 351
BESLEYİP BÜYÜTÜYORUZ . . . . . 352
GEÇMİŞTEN GÜNÜMÜZE EVLER . . . . . 3 3
TEKRAR KULLANIYORUZ . . . . . 5
DOĞA OLAYLARINDAN KORUNU ORUZ DOĞAL AFETLER ÖĞREN YO UZ AFETLERE HA IRLI LI O ALIM . . . . . 355
YÖNÜMÜZÜ B LUYORUZ . . . . . 356
DÜNYA ÖNÜYOR . . . . . 357
GE EL DEĞERLENDİRME . . . . . 359


## İNGİLİZCE


WORDS . . . . . 363
FRIENDS . . . . . 365
IN THE CLASSROOM . . . . . 367
NUMBERS . . . . . 369
COLOURS . . . . . 371
GENERAL ASSESSMENT . . . . . 373
AT THE PLAYGROUND . . . . . 375
BODY PARTS . . . . . 377
PETS . . . . . 379
FRUIT . . . . . 381
ANIMALS . . . . . 383
GENERAL ASSESSMENT . . . . . 385

**CEVAP ANAHTARI . . . . . 387**


EDİTÖR YAYINEVİ

EDİTÖR YAYINEVİ

2. SINIF

# MATEMATİK

EDİTÖR YAYINEVİ

# KONULAR


KAÇ TANE? . . . . . 9
ONLUK VE BİRLİKLER. . . . . 11
DESTE . . . . . 13
DÜZİNE . . . . . 15
NESNE SAYISINI TAHMİN EDELİM . . . . . 17
BASAMAK ADLARI . . . . . 19
BASAMAK DEĞERLERİ. . . . . 21
BİRER RİTMİK SAYALIM . . . . . 23
İKİŞER RİTMİK SAYALIM. . . . . 25
GERİYE DOĞRU İKİŞER RİTMİK SAYALIM . . . . . 27
ÜÇER RİTMİK SAYALIM. . . . . 29
GERİYE DOĞRU ÜÇER RİTMİK SAYALIM . . . . . 31
DÖRDER RİTMİK SAYALIM. . . . . 33
BEŞER RİTMİK SAYALIM . . . . . 35
ONAR RİTMİK SAYALIM . . . . . 37
SAYI ÖRÜNTÜSÜ . . . . . 39
KARŞILAŞTIRALIM, SIRALAYALIM . . . . . 41
HANGİ ONLUĞA YAKIN . . . . . 43
ELDESİZ TOPLAMA İŞLEMİ YAPALIM . . . . . 45
ELDELİ TOPLAMA İŞLEMİ YAPALIM . . . . . 47
ONLUK BOZMADAN ÇIKAR A İŞ EM APAL . . 49
ONLUK BOZARAK Ç KAR A İŞLEM YAPALIM . . . . . 53
ZİHİNDEN Ç KARAL M. . . . . 57
GEN EĞE LENDİ ME . . . . . 59
VE İLMEY N T PLANANI BULALIM . . . . . 61
TOPL M TAHMİN EDELİM . . . . . 63
Z HİNDEN TOPLAYALIM . . . . . 65
TOPLAMA İŞLEMİ GEREKTİREN PROBLEMLERİ KURALIM VE ÇÖZELİM . . . . . 67
FARKI TAHMİN EDELİM. . . . . 71
TOPLAMA VE ÇIKARMA İŞLEMLERİ ARASINDAKİ İLİŞKİ . . . . . 73
EŞİT İŞARETİ . . . . . 75
TOPLAMA VE ÇIKARMA İŞLEMİ GEREKTİREN PROBLEMLERİ KURALIM VE ÇÖZELİM . . . . . 77
SIVILARI ÖLÇELİM VE KARŞILAŞTIRALIM . . . . . 81
STANDART OLMAYAN SIVI ÖLÇÜ BİRİMLERİYLE PROBLEM ÇÖZELİM. . . . . 83
GENEL DEĞERLENDİRME . . . . . 85
GEOMETRİK ŞEKİLLERİ SINIFLANDIRALIM . . . . . 87
GEOMETRİK ŞEKİLLERLE YAPILAR OLUŞTURALIM . . . . . 89
GEOMETRİK CİSİMLERİ ÖĞRENELİM . . . . . 91
YER, YÖN VE HAREKET . . . . . 95
SİMETRİ. . . . . 97
GEOMETRİK ÖRÜNTÜ . . . . . 99
ÖRÜNTÜ OLUŞTURALIM . . . . . 101
GENEL DEĞERLENDİRME . . . . . 103
TEKRARLI TOPLAMA İŞLEMİ YAPALIM . . . . . 105
ÇARPMA İŞLEMİNİ ÖĞRENELİM . . . . . 1
ÇARPIM TABLOSU . . . . . 111
ÇARPMA İŞLEMİNDE 1 VE 0 SAYIL RI. . . . . 13
GRUPLAYALIM, PAYLAŞTIRA M . . . . . 115
ÇARPMA İŞLEMİ GERE İR N PROBLEMLER ÇÖZE İM . . . . . 117
BÖLME İŞLEM Nİ ÖĞR NELİM . . . . . 121
G NE DEĞERLENDİRME . . . . . 127
B ÜN YARIM VE ÇEYREK . . . . . 129
SAAT KAÇ? . . . . . 131
DAKİKA, SAAT, GÜN, HAFTA, AY VE MEVSİMLER. . 133
ZAMAN PROBLEMLERİ ÇÖZELİM . . . . . 135
PARALARIMIZ ARASINDAKİ İLİŞKİ - PARALARIMIZI KARŞILAŞTIRALIM . . . . . 139
PARALARIMIZLA İLGİLİ PROBLEM ÇÖZELİM . . . . . 141
GENEL DEĞERLENDİRME . . . . . 145
ÇETELE VE SIKLIK TABLOSU . . . . . 147
NESNE VE ŞEKİL GRAFİKLERİ . . . . . 149
STANDART OLMAYAN ÖLÇÜ BİRİMLERİ İLE UZUNLUK ÖLÇME . . . . . 151
AĞAÇ ŞEMASI . . . . . 153
UZUNLUK UZUNLUK ÖLÇME ARAÇLARI . . . . . 155
UZUNLUKLARI ÖLÇELİM . . . . . 157
UZUNLUK MODELLERİ YAPALIM. . . . . 159
UZUNLUK PROBLEMLERİ ÇÖZELİM . . . . . 161
NESNELERİ STANDART ARAÇLARLA TARTALIM VE KARŞILAŞTIRALIM . . . . . 165
KÜTLE ÖLÇÜ BİRİMLERİ . . . . . 167
GENEL DEĞERLENDİRME . . . . . 171


EDİTÖR YAYINEVİ

- Sayıları ifade etmeye yarayan işaretlere rakam denir. 0, 1, 2, 3, 4, 5, 6, 7, 8, 9 birer rakamdır. Rakamlar on tanedir.
- Nesne sayıları belirlenirken birer ritmik sayma yapılır.

Örnek:

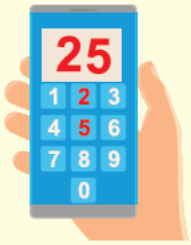


Cep telefonunun tuşlarında yazan bu sayılar birer rakamdır. Rakamlar bir araya gelerek sayıları oluştururlar. Telefonda 2 ve 5 tuşuna basarsak ekranda 25 yazar.

**1.**

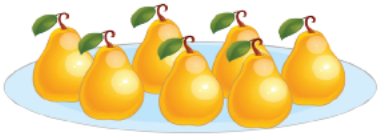

Yukarıda verilen tabakta kaç tane armut vardır?

A) 6 B) 7 C) 8

**2.** On beş sayısı yazılı ken toplam kaç tane rakam ullan mıştır?

A) 2 B 3 C) 4

"PAZARTESİ" kelimesinde toplam kaç tane harf kullanılmıştır?

A) 7 B) 8 C) 9

**4.**

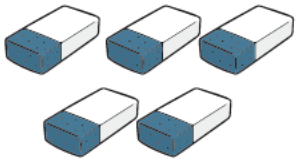

Yukarıda Ali'nin silgileri verilmiştir. Ali'nin toplam kaç silgisi vardır?

A) 7 B) 6 C) 5

**5.** Aşağıdaki tabakların hangisinde 8 tane domates vard ?

A)

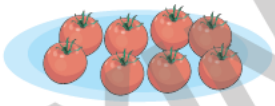

B)

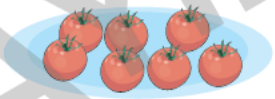

C)

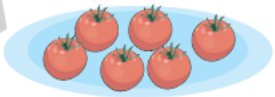

**6.** Bir sınav sorusunda A, B, C, D seçenekleri vardır. Bu sınav kaç seçenekten oluşmuştur?

A) 2 B) 3 C) 4

**7.**

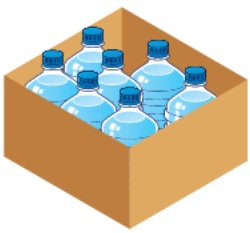

Yukarıdaki kutunun içerisinde kaç tane su şişesi vardır?

A) 5 B) 6 C) 7

EDİTÖR YAYINEVİ

**8.**

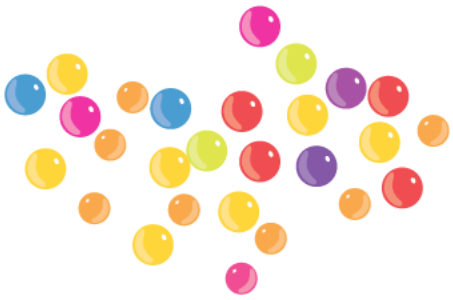

Yukarıda kaç tane top vardır?

A) Yirmi yedi

B) Yirmi beş

C) Yirmi üç

**9.**

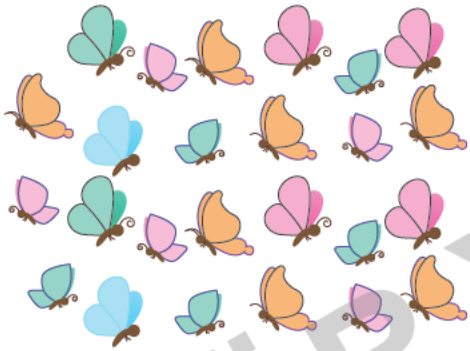

Yukarıdaki resimde k ç tane kelebek vard r?

A) 25 Y mi beş

B) 36 Otuz altı

C) 37: Otuz yedi

**10.**

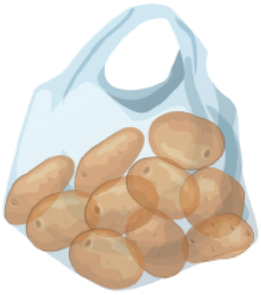

Yukarıda verilen poşette kaç tane patates vardır?

A) 6 B) 7 C) 10

**11.**

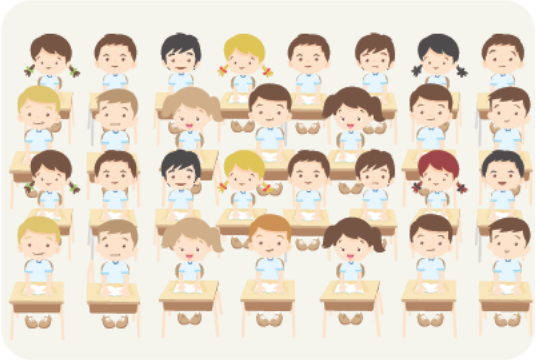

Yukarıda verilen görselde kaç öğrenci vardır?

A) 28 B) 29 C) 30

**12.**

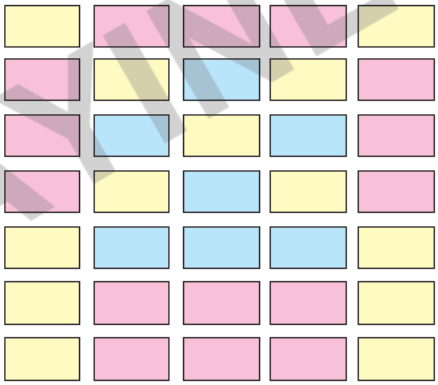

Görselde kutular verilmiştir. Aynı renk kutulardan kaçar tane vardır?

A)

| |
|---|
| 13 |
| 15 |
| 7 |

B)

| |
|---|
| 13 |
| 14 |
| 9 |

C)

| |
|---|
| 14 |
| 15 |
| 8 |

**13.** Bir duvar saatinde 1'den 12'ye kadar sayılar vardır.

Bu sayılar yazılırken toplam kaç rakam kullanılmıştır?

A) 11 B) 15 C) 16

EDİTÖR YAYINEVİ

Basamak değerleri rakamların sayıda bulunduğu basamağa göre aldığı değerdir. Basamak değeri bulunurken birler basamağındaki rakam 1 ile onlar basamağındaki rakam 10 ile çarpılır.

2 6

→ 6 x 1 = 6 (6'nın basamak değeri) 6 birler basamağında olduğu için 1 ile çarpılır.

→ 2 x 10 = 20 (2'nin basamak değeri) 2 onlar basamağında olduğu için 10 ile çarpılır.

Sayı değeri ise rakamların kendi değerleridir. 2'nin sayı değeri 2'dir. 6'nın sayı değeri ise 6'dır.

**1.**

| | Onluklar | Birlikler |
|---|---|---|
| | 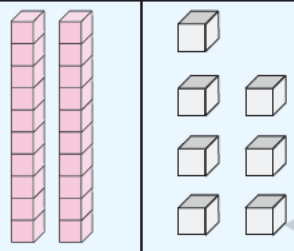 | |
| Sayı | 2 | 7 |
| Basamak Adı | Onlar Basamağı | Birler Basamağı |
| Basamak Değer | ..... | ..... |

Yukarıda verilen onluk ve birlik taban blokları ile boş bırakılan yerlerden onlar basamağının basamak değeri aşağıdakilerden hangisidir?

A) 2 B) 20 C) 22

**2.** 25 sayısının birler basamağındaki sayının basamak değeri kaçtır?

A) 5 B) 25 C) 50

**3.**

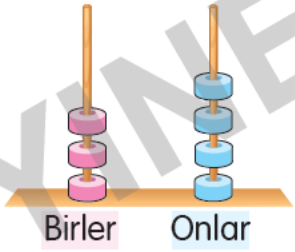


Abaküste gösterilen sayı aşağıdakilerden hangisidir?

A) 34 B) 43 C) 44

**4.** 79 sayısının onlar ve birler basamağının basamak değeri hangi seçenekte doğru verilmiştir?

| | Onlar Basamağı | Birler Basamağı |
|---|---|---|
| A) | 9 | 70 |
| B) | 7 | 9 |
| C) | 70 | 9 |

**5.** Okunuşu yetmiş sekiz olan sayının onlar basamağının basamak değeri aşağıdakilerden hangisidir?

A) 60 B) 70 C) 80

EDİTÖR YAYINEVİ

**9.**

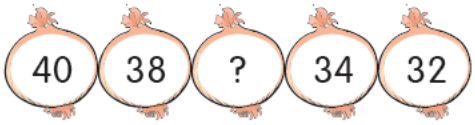


Geriye doğru ritmik saymada soru işareti yerine gelecek sayı kaçtır?

A) 30 B) 36 C) 35

**10.** 3 onluk 2 birlik

Yukarıda verilen sayıdan başlayıp geriye doğru ikişer saydığımızda 4. söylediğimiz sayı kaçtır?

A) 30 B) 28 C) 26

**11.**

| | | | | |
|---|---|---|---|---|
| 1. satır | 32 | 30 | 26 | 24 |
| 2. satır | 10 | 8 | 6 | 4 |
| 3. satır | 18 | 18 | 17 | 16 |

Yukarıda verilen satırların hangilerinde geriye ritmik sayma yanlış yapılmıştır?

A) 2 ve 3 B) 1 ve 3 C) Yalnız 1

**12.**

| | | | | | |
|---|---|---|---|---|---|
| 33 | 31 | 29 | 27 | ? | 23 |

Verilen sayı örüntüsünde ? yerine aşağıdaki sayılardan hangisi gelmelidir?

A) 28 B) 26 C) 25

**13.** 12, 10, 8, ■, ▲

Verilen sayı örüntüsünde ■ ve ▲ yerine gelmesi gereken sayıların toplamı kaçtır?

A) 10 B) 8 C) 6

**14.**

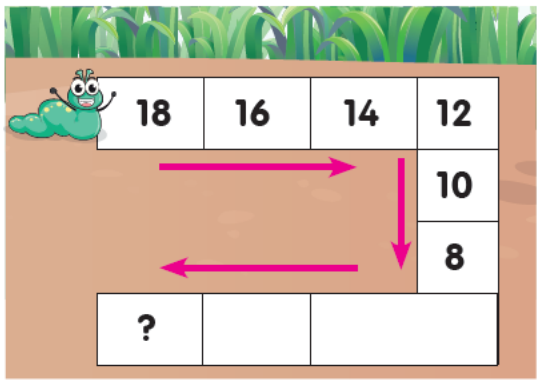


Bir tırtıl şekildeki yolu takip ederek çıkışa ulaşacaktır.

Buna göre çıkışta yazan sayı kaçtır?

A) 2 B) 4 C) 6

**15.**

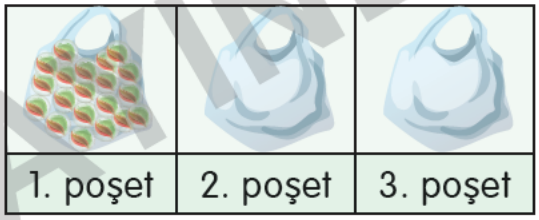


Salih 1. poşetten 2 bilye alıp 2. poşete sonra 2 bilye daha alıp 3. poşete atıyor.

Buna göre 1. poşette kaç bilye kalır?

A) 14 B) 16 C) 17

**16.**

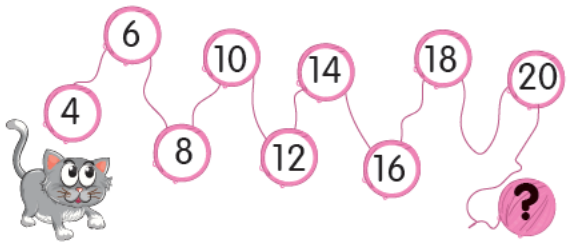


Yukarıda gösterilen kedi yumaklarla oynuyor. Yumakların üzerinde ikişer ritmik sayma olduğuna göre "?" yerine kaç gelir?

A) 22 B) 24 C) 26

EDİTÖR YAYINEVİ

**1.**

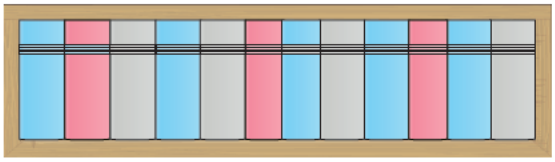

Yukarıda verilen kitaplıkta tahmini olarak kaç kitap vardır?

A) 5 B) 10 C) 20

**2.**

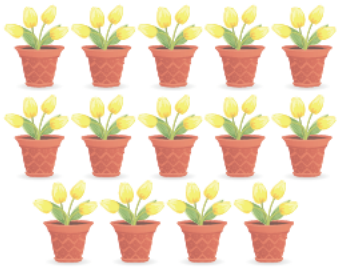

| Tahmini Sonuç | Gerçek Sonuç |
|---|---|
| ..... | 56 |

Ayşe teyze saksıda yetişen çiçeklerinin sayısını tahmin edip söylemektedir.

Bun göre, Ay e teyze aşağıdakile den angisini söylerse gerçek son ca daha yakın bir cevap vermiş olur?

A) 60 B) 50 C) 54

**3.**

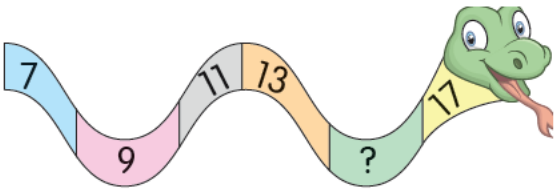


Yukarıda verilen örüntüde soru işareti yerine gelecek sayı kaçtır?

A) 12 B) 15 C) 18

**4.**

| | |
|---|---|
| 54 - 18 | 28 |
| 46 - 23 | 36 |
| | 38 |
| 72 - 34 | 23 |

Yukarıda verilen işlemler ile sonuçlarını eşleştirelim. Sonuçlardan açıkta kalan sayı hangisidir?

A) 23 B) 36 C) 28

**5.**

| K | A | R | E |
|---|---|---|---|
| 70 | 30 | 45 | 60 |

Y k rıdaki sayıları büyükten küçüğ doğru sıralarsak hangi kelime yazılır?

A) RAKE B) KERA C) KEAR

**6.**

| | |
|---|---|
| 64 | 53 |
| 45 | 58 |

Yukarıda verilen dört bölgeden oluşan şekilde 60'a yuvarlanan sayılar boyanıyor.

Buna göre hangisi doğru boyanmış şekildir?

A)

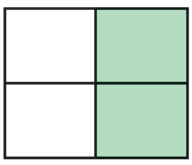

B)

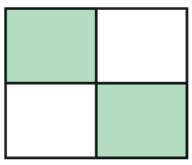

C)

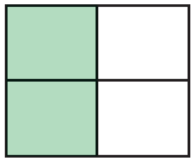

EDİTÖR YAYINEVİ

**9.**

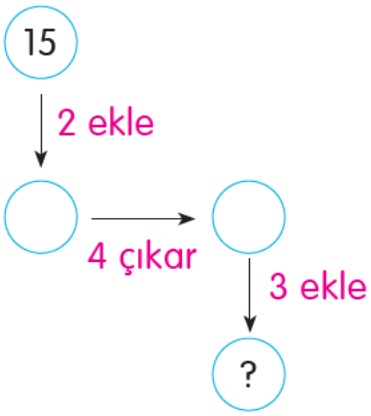


Yukarıda verilen işlemler takip edildiğinde soru işareti yerine gelecek sayı kaçtır?

A) 14 B) 16 C) 18

**10.**

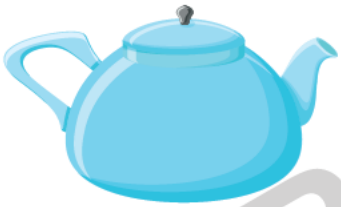

Yukarıda verilen çaydan ık aşağıdakilerden hangisi ile daha çabuk dolar?

) Ka ık B) Fincan

C) Su bardağı

**11.**

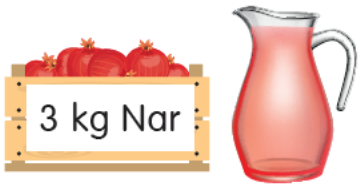


3 kg nardan bir sürahi nar suyu çıkıyor.

Buna göre 2 sürahi nar suyu için kaç kg nar gerekir?

A) 6 B) 8 C) 10

**12.**

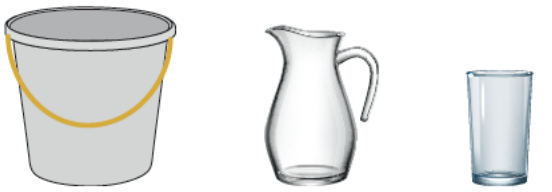

Kova Sürahi Bardak

Bir kova 2 sürahi su almaktadır. Bir sürahi 5 bardak su almaktadır. Öyleyse bir kova kaç bardak su alır?

A) 5 B) 7 C) 10

**13** Aşağıdaki sayılardan hangisi 40'a da a yakındır?

)

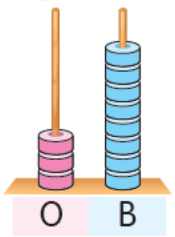


B)

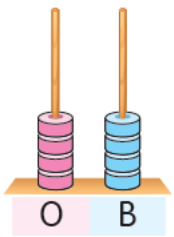


C)

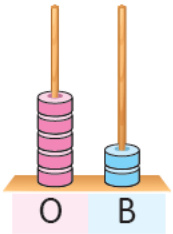


**14.** 41= ■ onluk + ▲ birlik olduğuna göre ■ + ▲ toplamı kaçtır?

A) 5 B) 7 C) 9

EDİTÖR YAYINEVİ

Çarpma işlemi "x" ile gösterilir. "2 kere 6, 12 eder." ifadesi 2 x 6 = 12 şeklinde gösterilir.

| 2 | x | 6 | = | 12 |
|---|---|---|---|---|
| çarpan | çarpma işareti | çarpan | eşittir işareti | çarpım |

Örnek:

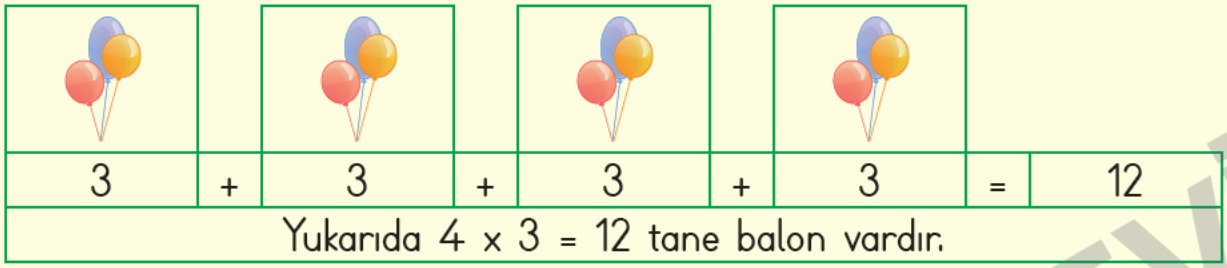


**1.** 5 x 6 = 30 işleminde çarpım hangi sayıdır?

A) 30 B) 6 C) 5

**2.**
- 2 x 2 = 4
- 3 x 2 = 6
- 5 x 3 = 5

Aş ğıd ki çarpma işlemlerinden kaç tanesinin sonucu doğrudur?

A) 1 B) 2 C) 3

**3.** Aşağıdaki çarpma işlemlerinden hangisinin sonucu diğerlerinden küçüktür?

A) 5 x 6 B) 8 x 3 C) 9 x 3

**4.** M x 3 30

Yukarıda verilen çarpma işlemine gö e, M k çtır?

A 6 B) 8 C) 10

**5.**

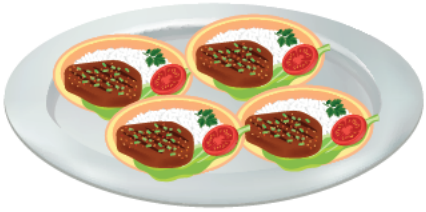

Bir tepsiye 4 tabak sığarsa 2 tepsiye kaç tabak sığar?

A) 6 B) 8 C) 10

**6.** 4 x △ = 20 işleminde △ yerine gelecek sayı kaçtır?

A) 4 B) 5 C) 6

EDİTÖR YAYINEVİ

**5.**

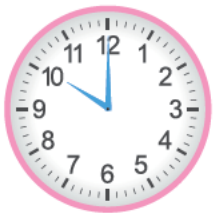

Saat 10.00'da ders çalışmaya başlayan Süleyman 1 saat 15 dakika ders çalışıyor.

Süleyman dersi bitirdiğinde saat kaçtır?

A) 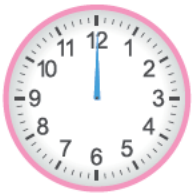

B) 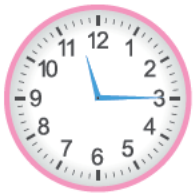

C) 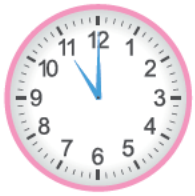

**6.** Saat 14.00 iken saat 15.00 yapmak i in y lkovanı kaç tam tur ç virme yiz?

A) 1 B) 2 C) 3

**7.**

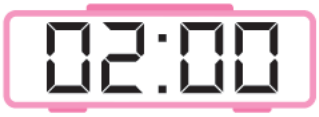


Yukarıdaki dijital saatin gösterdiği zamanda yelkovan için hangisi doğrudur?

A) 5'in üzerindedir.

B) 12'nin üzerindedir.

C) 2'nin üzerindedir.

**8.**

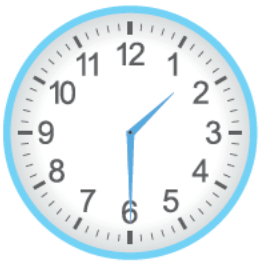

Yukarıda verilen saat 01.30'u göstermektedir. Verilen süreden 15 dakika önceyi ve 15 dakika sonrayı gösteren saatler aşağıdakilerden hangisidir?

A) 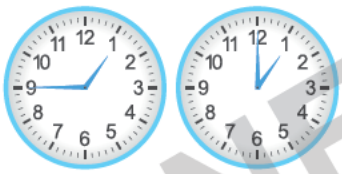

B) 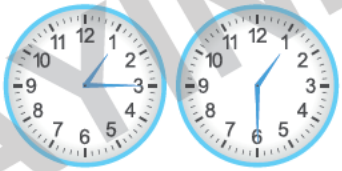

C) 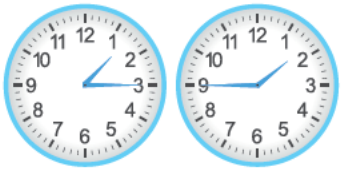

**9.** Aşağıdaki dijital saatlerden hangisinin öğleden sonraki karşılığı doğru yazılmıştır?

A) 08:00 → 20:00

B) 09:00 → 22:00

C) 06:00 → 19:00

EDİTÖR YAYINEVİ

- Metre, mezura, cetvel, şerit metre standart uzunluk ölçme araçlarıdır. Bu araçlarla ölçüm yapıldığında herkes aynı sonucu bulur.

| | | | |
|---|---|---|---|
| 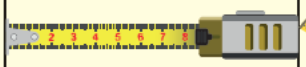 | 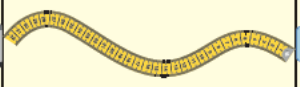 | 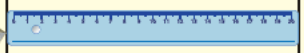 | 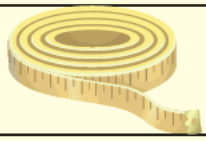 |
| Şerit metre | Metre | Cetvel | Mezura |

**1.** Aşağıdakilerden hangisi metre ile ölçülür?

A) 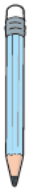

B) 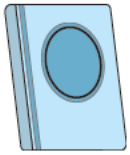

C) 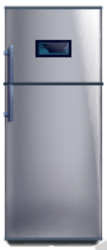

**2.** 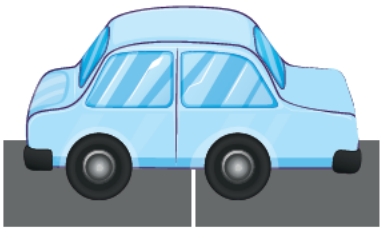

Yukarıdaki oyuncak arabanın uzunluğu 2 şeritten fazladır. Bir şerit 10 cm uzunluğundadır.

Buna göre arabanın uzunluğu yaklaşık kaç cm dir?

A) 25 B) 40 C) 45

**3.** Aşağıdakilerden hangisi standart ölçme araçlarından biridir?

A) Metre B) Kulaç

C) Karış

**4.** Aşağıdak n sn lerden hangisinin uzu l ğu 3 cm dir?

A 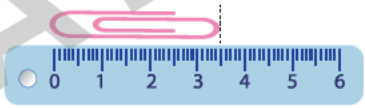


B) 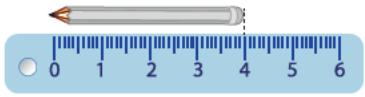


C) 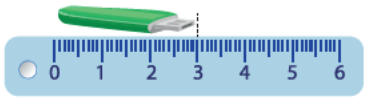


**5.**

| | |
|---|---|
| Ağaç | Metre |
| Bardak | Cetvel |
| Bina | Mezura |

Yukarıda verilen nesneler ve karşılarına ölçülen araçlar yazılmıştır.

Hangisini ölçen ölçme aracı yanlış yazılmıştır?

A) Ağaç B) Bardak

C) Bina

EDİTÖR YAYINEVİ

**8.**

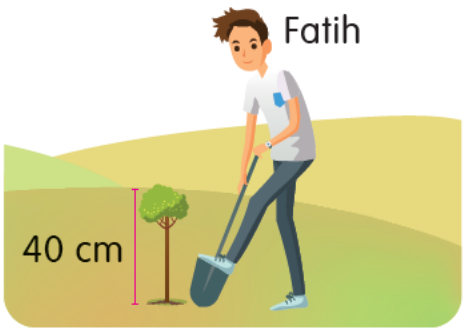


Fatih 40 cm uzunluğunda bir fidan dikmiştir. Bu fidan her yıl 7 cm uzadığına göre 5 yıl sonra boyu kaç cm olur?

A) 70 B) 75 C) 80

**9.**

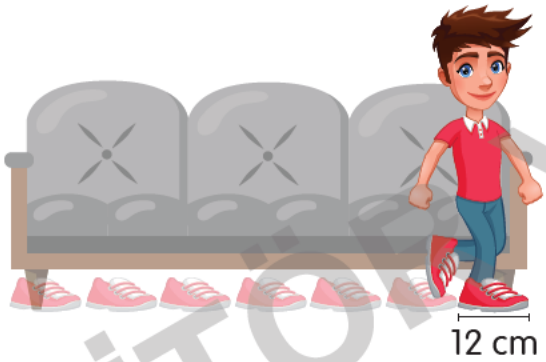


Kol uğun boyunu şekildeki gibi ayak le ölçen Ali'nin ayağı 12 cm'dir. Buna göre koltuğun uzunluğu kaç cm'dir?

A) 80 B) 84 C) 88

**10.** Aşağıdaki uzunluklar ve ölçme aracı ikililerinden hangisi uygundur?

A) Ev-okul arası uzaklık → karış

B) Kalemin boyu → kulaç

C) Silginin boyu → parmak

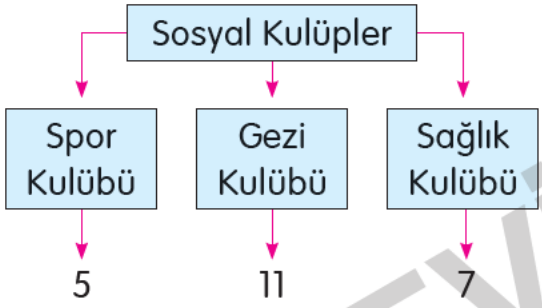

11, 12 ve 13. soruları aşağıdaki bilgilere göre cevaplayınız.

2-A sınıfında sosyal kulüplere öğrenci dağılımını gösteren ağaç şeması verilmiştir.

**11.** Şemaya göre sınıf mevcudu kaç kişidir?

A) 30 B) 25 C) 23

**12.** Şemaya göre en çok tercih edilen kulüp hangisidir?

A) Spor Kulübü B) Gezi Kulübü C) Sağlık Kulübü

**13.** Şemaya göre en az tercih edilen kulüp hangisidir?

A) Spor Kulübü B) Gezi Kulübü C) Sağlık Kulübü

EDİTÖR YAYINEVİ

2.
SINIF

# TÜRKÇE

EDİTÖR YAYINEVİ

**6.** Aşağıdakilerden hangisi hecelerine yanlış ayrılmıştır?

A) ilk - o - kul

B) ge - lin - cik

C) o - to - büs

**7.** Aşağıdaki sözcüklerden hangisinin hece sayısı daha çoktur?

A) Bilgisayar B) Tablet

C) Kulaklık

**8.** kay - rak - d

Yukarıdaki hece erden anlamlı bir sözcük ol ştur lduğ nda hangi hece ik nci s rada yer alır?

A) dı B) rak C) kay

**9.** 1- Aradan günler geçti.

2- Bir haftanın sonuydu.

3- Bu kitabı okuyacağım.

Yukarıdaki cümlelerin hangilerinde tek sesten oluşan hece vardır?

A) Yalnız 1 B) 1 ve 3

C) Yalnız 2

**10.**

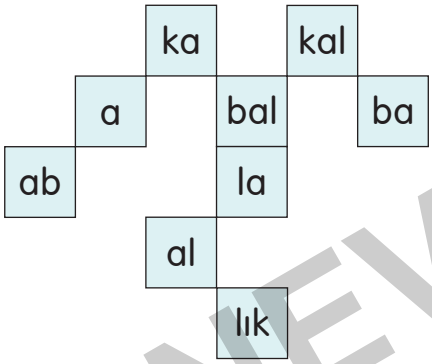

Aşağıda "Çok sayıda insanın bir araya gelmesiyle oluşan insan topluluğu." anlamına gelen kelimenin heceleri kutulardaki heceler arasından bulunacaktır.

- kabalık
- karanlık
- kalabalık
- kalınlık

Anlamı er len keli enin heceleri nin bu unduğu kutular çıkarılırsa alan şe il nasıl olur?

A)

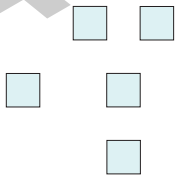

B)

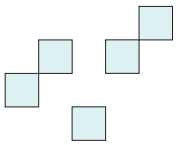

C)

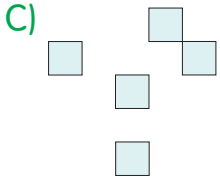

**11.** Aşağıdaki heceler belirli bir sıraya göre yerleştirildiklerinde anlamlı bir sözcük oluşmaktadır.

lir - lik - be - siz

Buna göre aşağıdakilerden hangisi aynı sıralamayla dizildiğinde anlamlı bir sözcük oluşmaz?

A) ma - rı - el - la

B) tuk - ki - kol - ta

C) lık - sa - nat - çı

EDİTÖR YAYINEVİ

- Anlamca birbirinin karşıtı olan sözcüklere zıt anlamlı sözcükler denir.
- Zıt anlamlı sözcükler birbiriyle çelişir.
- Bir sözcüğün zıt anlamlısı olumsuzu değildir.

Örnek:

| katı | sıvı |
|---|---|
| 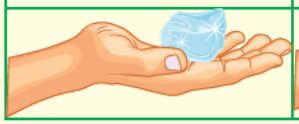 | 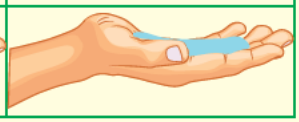 |

**1.** Hangi seçenekte zıt anlamlı sözcükler verilmiştir?

A) ince - uzun

B) karanlık - aydınlık

C) koyu - siyah

**2** "Ç ta çok h zlı koşan bir hayvandır. cümlesindeki altı çizili sözcüğün zıt anlamlısı hangisidir?

A) yavaş B) hareket

C) süratli

**3.** Hangi cümlede zıt anlamlı sözcükler bir arada kullanılmıştır?

A) Uzun bir yoldan gelmiş.

B) Büyük küçük herkes oradaydı.

C) Kısa boyuyla arkada kalmıştı.

**4.** Aşağıdaki sözcüklerden hangisinin zıt anlamlısı yoktur?

A) sarı B) siyah

C) güzel

**5.** Aşağıdakilerden hangisi zıt anlamlı değildir?

A) ileri - geri

B) doğu - batı

C) açmak - açmamak

. "Kışın kalın, yazın ince ve açık renkli kıyafetler giyininiz."

Yukarıdaki cümlede zıt anlamlı kelimeler verilmiştir. Buna göre hangi ikisi zıt anlamlı değildir?

A) açık - renkli B) yaz - kış

C) kalın - ince

**7.** "Dün akşam iyi kötü yemek yaptım."

Yukarıdaki cümlede geçen zıt anlamlı kelimeler hangi seçenekte verilmiştir?

A) dün - akşam

B) iyi - kötü

C) yemek - yaptım

EDİTÖR YAYINEVİ

**9.** Aşağıdaki kelimelerin eş anlamlıları simetrik oldukları kutulara yazılacaktır.

| | |
|---|---|
| akıl | temiz |
| duygu | birey |
| | |
| | |

simetri çizgisi

Bu kelimelerin doğru yerleştirilmiş hâli aşağıdakilerden hangisidir?

A)

| | |
|---|---|
| | |
| | |
| us | kişi |
| his | pak |

B)

| | |
|---|---|
| | |
| | |
| his | fert |
| zihin | hijyen |

C)

| | |
|---|---|
| | |
| | |
| his | fert |
| us | pak |

**10.** Aş ğıda noktalama işaretleri belli bir kurala göre dizilmiştir.

soru işareti - virgül - ünlem - nokta - ..... - virgül - ..... - nokta

Hangi cümlenin sonuna yukarıdaki boşluklara yazılacak noktalama işaretlerinden biri konulamaz?

A) Bu kadar büyük olmasına neden şaşırdın

B) Sepete sıkı sıkı tutunmuştu

C) Oktay, çabuk buraya gel

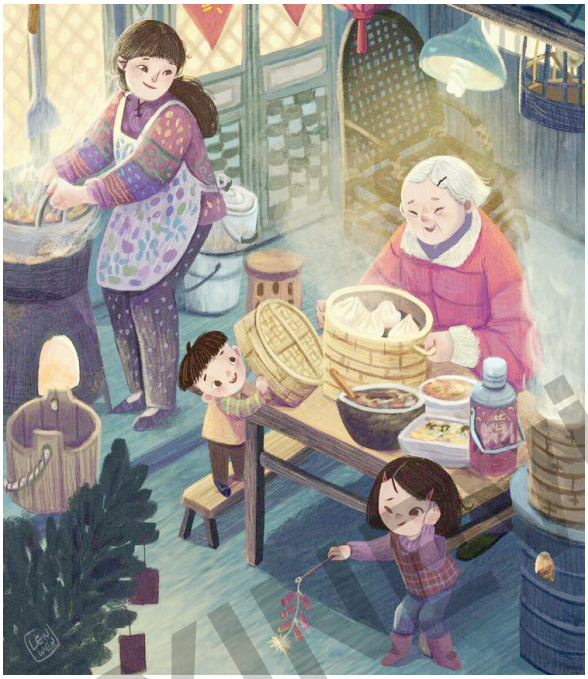

11 ve 12. soruları aşağıdaki görsele göre cevaplayınız.

**11.** angi tanım görseldeki herhangi bir nesneye ait değildir?

A) İnce dal veya tellerden örülerek yapılan, yiyecek konulan kap.

B) Üzerinde yemek yenilen, ayaklı mobilya.

C) Birkaç kişinin oturabileceği genişlikte koltuk, çekyat.

**12.** Verilen görselden yola çıkarak aşağıdakilerden hangisi yazılamaz?

A) Görseldeki kişiler bir mutfakta bulunmaktadır.

B) Kadınlardan birinin yaşı diğerine göre büyüktür.

C) Çocuklar ve kadınlar birlikte yemek yapmaktadır

EDİTÖR YAYINLARI

| |
|---|
| • Kesme işareti özel adlara getirilen ekleri ayırmada kullanılır. |
| Rüyamda Mustafa Kemal Atatürk'ü gördüm bu gece. |
| • Tarihlere getirilen ekler kesme işareti ile ayrılır. |
| 29 Ekim 1923'te, 16 Nisan'da |

**1.** Aşağıdaki cümlelerin hangisinde kesme işareti yanlış kullanılmıştır?

A) Mehmet Akif'in şiirini okuyor.

B) Romanı'nda birçok olay var.

C) Beşiktaş'ta bir süre yürüdüm.

**2.** Hangi cümlede kesme işareti farklı bir amaç için kullanılmıştır?

A) Konya'dan gelen mi afirl rimizi ağırladık.

B) 12.01.1994 te ç kmış kitap.

C) Zeynep'in o uldaki ilk günü.

**3.** Evlerin(1)de oradan oraya koşup duruyorlardı. İki kardeş koşarken Ali(2)nin ayağı halıya takıldı ve düştü. Cenk(3)in ise kolu incindi. Anneler(4)i bu duruma çok üzüldü.

Yukarıdaki numaralı parantezlerin hangilerine kesme işareti konulmaz?

A) 1 ve 2 B) 2 ve 3

C) 1 ve 4

**4.** 1. İstanbul'un toprağı altındır.

2. Gülerken gözlerinden yaşlar akardı Gülcan'ın.

3. Annem'in gelinliği bu.

Yukarıdaki numaralı cümlel r n hangisinde kesme işa etinin kullanımı yanlı tır?

A) 1 B) 2 C) 3

**5.** Aşağıdaki cümlelerin hangisinde noktalama yanlışı yapılmıştır?

A) Tülin'den aldıklarını geri verdi.

B) Eyvah, baba'ma yakalandım.

C) Yolculuk Elazığ'dan başladı, Çanakkale'de bitti.

**6.** Aşağıdaki cümlelerin hangisinde kesme işareti doğru kullanılmıştır?

A) Bugün günlerden Cuma'dır.

B) Dün Ankara'ya geziye gittik.

C) Akşam Kitab'ı inceledim.

EDİTÖR YAYINEVİ

5 ve 6. soruları aşağıdaki metinlere göre cevaplayınız.

**1. METİN**

Biri Hoca'ya ciğer tarifi verir. Hoca tarifi kağıda yazar. Sonra kasaptan ciğer alır. Hoca eve giderken akşamki yemeği düşünür. O esnada bir kartal Hoca'nın ciğerini kapıp kaçar. Hoca da ne yapsın, tarifin yazılı olduğu kağıdı çıkarıp "Boşuna sevinme, ciğer sende ama tarifi bende." der.

**2. METİN**

Kargalar sakın anneme söylemeyin!
Bugün toplar atılırken evden kaçıp
Harbiye Nezaretine gideceğim
Söylemezseniz size macun alırım

**5.** Metinlerle ilgil aşağ dakilerden hangisi söy enemez?

A) İki metnin de varlıklarından biri hayvanlardan seçilmiştir.

B) Her iki metinde de olay vardır.

C) 1. metinde duygular yoğunluk-ludur.

**6.** Metinlerin türleri ile ilgili;

- 1. metnin türü düzyazıdır.
- 2. metinde duygular vardır.
- 2. metin dörtlükten oluşmamıştır.
- 1. metin paragraftan oluşmuştur.

yargılarından kaçı doğrudur?

A) 2 B) 3 C) 4

7 ve 8. soruları aşağıdaki metinlere göre cevaplayınız.

**1. METİN**

Elbette hepimizin farklı bir yanı var
Birlikte yaşadığımız bir dünyada
.....
Birbirimize duyduğumuz saygı var

**2. METİN**

Yaklaşık on iki bin yıl önces ne kadar insanlar bitki toplaya ak e hayvanları avlayarak yaşıyorla ı.
..... .
Zamanla yerl şik hay ta geçtiler.

**7.** Metinlerdeki boşluklara sırasıyla getirilecek ifadeler hangileridir?

A) Uzağı yakın ettik.
Oyuncak yaptık tüm sözcükleri

B) Gülse güller açılırdı içimde
Yaşantısının kıymetini bilmeli!

C) Biz farklı yerlerde yaşasak da
Yiyecek bulmak için sürekli yer değiştirmek zorundaydılar.

**8.** Bu iki metinle ilgili aşağıdakilerden hangisi söylenemez?

A) İki metnin konusu farklıdır.

B) 1. metin düzyazı, 2.metin şiir metnidir.

C) 1. metin mısralardan, 2. metin cümlelerden oluşmuştur.

EDİTÖR YAYINEVİ

2. SINIF

# HAYAT BİLGİSİ

EDİTÖR YAYINEVİ

**8.**

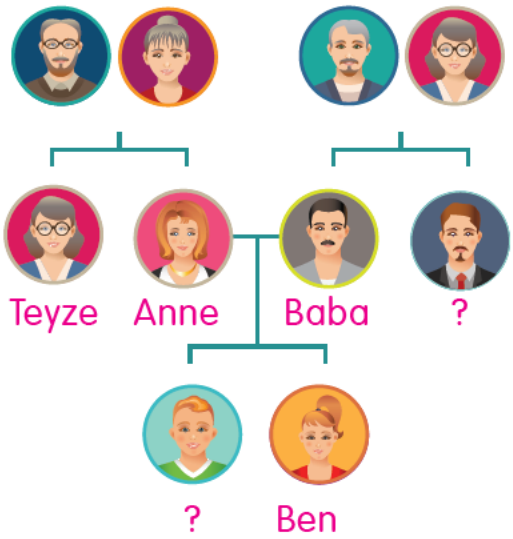

Dede Anneanne Dede Babaanne

Yukarıda "?" olan yerlere aşağıdaki kelimelerden hangileri gelmelidir?

A) Hala - Kuzen

B) Amca - Kardeş

C) Dayı - Kuzen

**9.**

| | |
|---|---|
| Ye ge | Annemizin kız kardeşi |
| Amca | Dayımızın eşi |
| Teyze | Babamızın erkek kardeşi |

Yukarıda verilen eşleştirmeyi doğru bir şekilde yaparsak ortaya çıkan şekil hangisi gibi olur?

A) 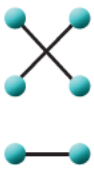

B) 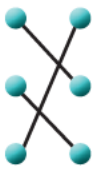

C) 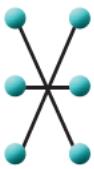

10, 11 ve 12. soruları aşağıda verilen şiire göre cevaplayınız.

Haydi koş bir, iki, üç
Gereksiz yanan ampuller
İsraf etmeyin enerjiyi diyor
Onu yeniden sağlamak güç

Bak musluk ağlıyor tamir et beni diyor
Ah çöp kutusundaki bayat ekmekler
Fırında kalsam diyo

Kış geldi yine pencer ler elden geçme bir bir
Gereksiz ısı kaybı nedir?
Anlattı öğretmenimiz teker teker.

**10.** Yukarıdaki şiirde enerjinin israf edilmemesini hangisi söylemiştir?

A) ampuller B) musluk

C) pencereler

**11.** Yukarıdaki şiirde israf edilen ürünlerden hangisinden bahsedilmemiştir?

A) Ekmek B) Su

C) Kömür

**12.** Yukarıdaki şiire göre ısı kaybını önlemek için ne yapmalıyız?

A) Musluklar tamir edilmeli

B) Pencereler elden geçmeli

C) Ekmekler çöp kutusuna atılmalıdır.

EDİTÖR YAYINEVİ

- Ülkemiz Kuzey Yarım Küre'de yer alır. 3 tarafı denizlerle çevrilidir. Çevresinde; Akdeniz, Karadeniz ve Ege Denizi vardır. Ülkemizin başkenti Ankara'dır. Ankara İç Anadolu Bölgesi'ndedir.

**1.** Ülkemizin yerini aşağıdakilerden hangisinin üzerinde göstereme-yiz?

A) Dünya haritası

B) Sözlük

C) Yerküre

**2.**

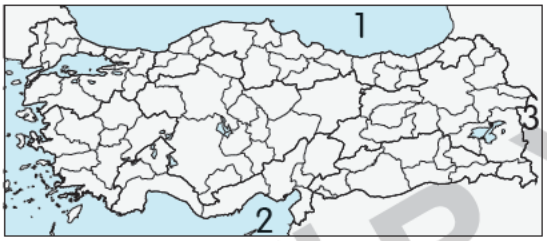


Haritadaki numaralı alanlardan hangisi Türkiye' in çevresindeki denizlerden b ri değildir?

A) 3 B) 2 C) 1

**3.**

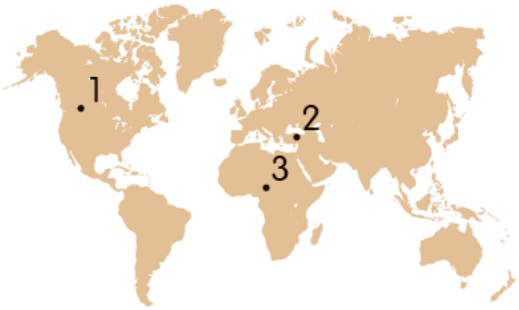


Haritada numaralandırılan alan-lardan hangisi Türkiye'nin yerini gösterir?

A) 1 B) 2 C) 3

**4.** Aşağıdaki ifadelerden hangisi yanlıştır?

A) Yerküre, Dünya'nın küçültülmüş bir örneğidir.

B) Yerküre üzerinde sular mavi renkle gösterilir.

C) Ülkemizin başkenti İsta bul'dur.

**5.** Cemr : Benim yaşadığım şehir Karadeniz Bölgesi'ndedir. Ayrıca Karadeniz'e kıyısı vardır.

Yukarıdaki bilgilere göre Cem-re'nin yaşadığı şehir aşağıdaki haritalardan hangisi ile gösteril-miştir?

A)

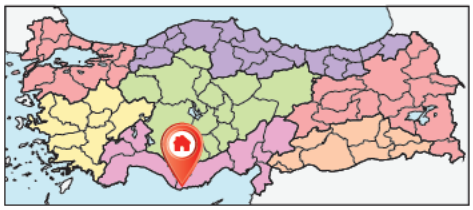

B)

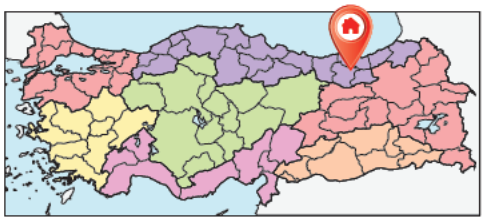

C)

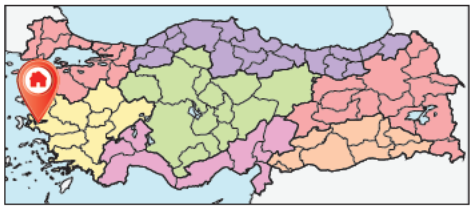

EDİTÖR YAYINEVİ

**9.**

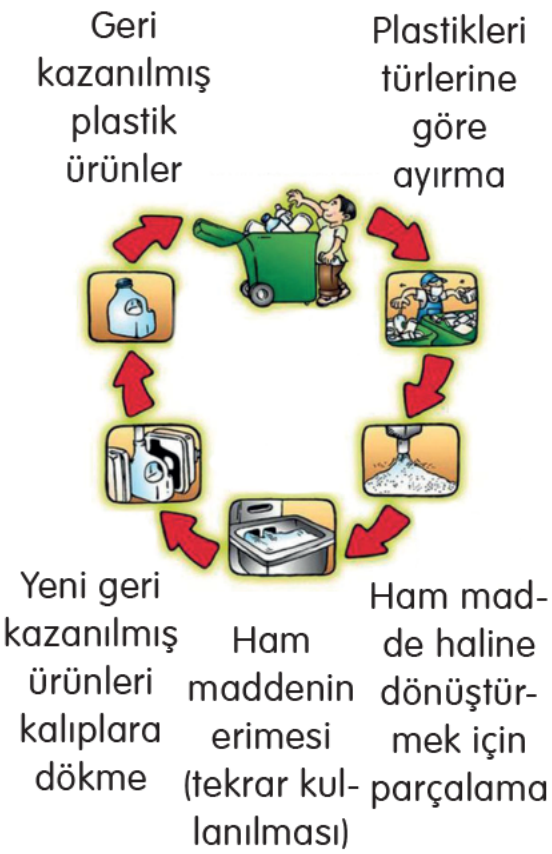


Yukarıdaki görselden aşağıdakilerden hangisi çıkarılamaz?

A) Hiçbir maddenin g ri dönüşümü yoktur.

B) Atıklar geri dönüşüm yapılarak değerlend rilir.

C) Ger dönüşüm için birçok aşamadan geçilir.

**10.** Ağaçların yapraklarının sararıp döküldüğü mevsim aşağıdakilerden hangisidir?

A) İlkbahar B) Sonbahar

C) Kış

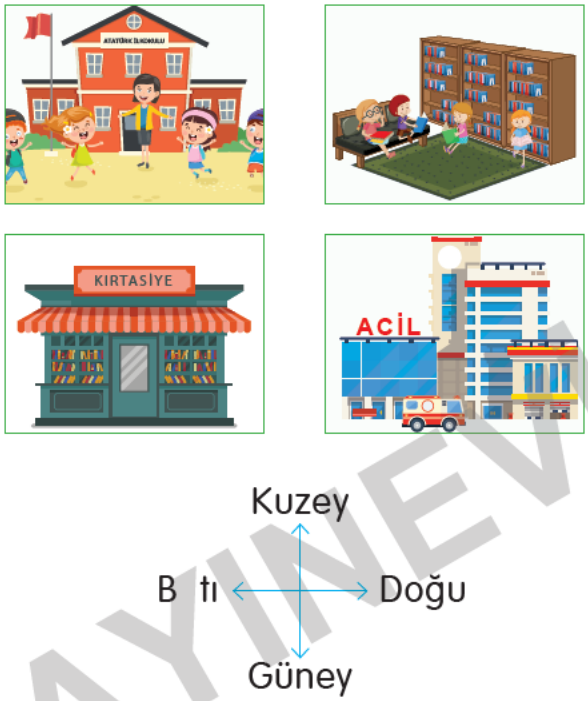

11, 12 ve 13. soruları aşağıdaki görsele göre cevaplayınız.

**11.** Okulun doğusunda aşağıdakilerden hangisi vardır?

A) Kırtasiye B) Kütüphane

C) Hastane

**12.** Kırtasiye, hastanenin hangi yönündedir?

A) Batısında B) Güneyinde

C) Kuzeyinde

**13.** Okulun güneyinde aşağıdakilerden hangisi vardır?

A) Hastane B) Kütüphane

C) Kırtasiye

EDİTÖR YAYINEVİ

GRADE
2

# ENGLISH

EDİTÖR YAYINEVİ

**8.**

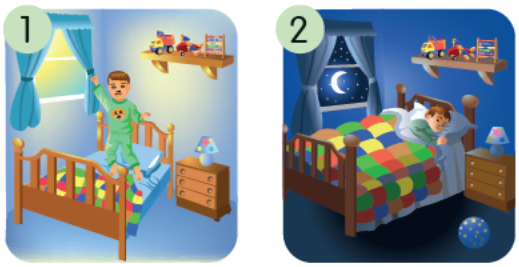


Yukarıdaki numaralandırılmış görsellere göre çocuk aile bireylerine nasıl selam verir?

| | 1 | 2 |
|---|---|---|
| A) | Good afternoon. | Good evening. |
| B) | Good morning. | Good night. |
| C) | Good evening. | Good night. |

**9.**

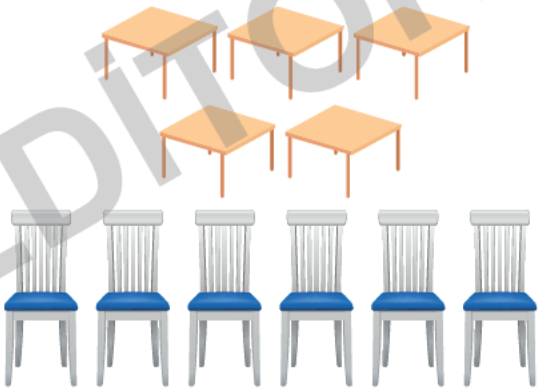

**Scarlett:** .....

**Tracey:** Six.

Görsele göre Scarlett Tracey'e hangi soruyu sormuştur?

A) How many books are there?

B) How many tables are there?

C) How many chairs are there?

**10.** **Brandon:** Open the door, please.

**Lillian:** Of course.

**Brandon:** Thank you.

**Lillian:** .....

Boşluğa hangi ifade getirilmelidir?

A) I'm sorry. B) Excuse me?

C) You are welcome.

**11.**

▲ + ▲ = 6

▲ + ■ = 10

■ - ● = 5

Yukarıdaki matema ksel işlem e-re göre " ▲, ■ ● " s mbollerinin karşılığı ol n ayıl hangi seçenekt d ğru ver lmiştir?

| | ▲ | ■ | ● |
|---|---|---|---|
| A) | four | seven | three |
| B) | two | eight | three |
| C) | three | seven | two |

**12.** **Kevin:** Good morning, Ashley!

.....1.....

**Ashley:** I'm okay, thanks. You?

**Kevin:** .....2..... How old are you?

**Ashley:** .....3..... What about you?

**Kevin:** I'm ten, too.

**a.** I'm ten years old.

**b.** How are you?

**c.** Great, thanks.

Verilen cümlelerin diyalogdaki boşluklara yerleştirilme sıralaması nasıl olmalıdır?

A) a-3, b-1, c-2 B) a-2, b-1, c-3

C) a-1, b-3, c-2

EDİTÖR YAYINEVİ

**1.**

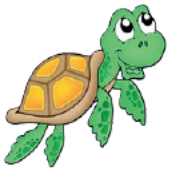

Verilen görseli ifade eden seçenek hangisidir?

A) fish B) cat C) turtle

**2.** "The dogs are under the bed."

Verilen cümleyi ifade eden görsel aşağıdakilerden hangisidir?

A)

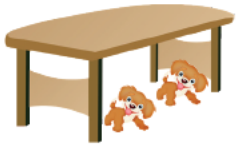

B)

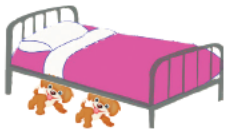

C)

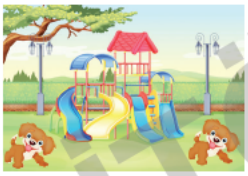

**3**

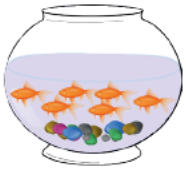

"There are ..... in the aquarium."

Görsele göre cümle hangi seçenekteki ifade ile tamamlanmalıdır?

A) six orange fish

B) three blue fish

C) four brown fish

**4.**

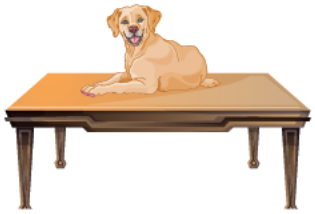

**Peter:** Where is the dog?

**Betty:** .....

Görsele göre diyalog hangi ifade ile tamamlanmalıdır?

A) It's under the table.

B) It's on the table.

C) It's in the basket.

**5.**

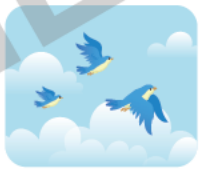

**Jamie:** Where are the birds?

**Danny:** ..... ... .....

Görsele göre Danny Jamie'ye ne cevap v rmiştir?

A The birds are in the tree.

B) The birds are in the cage.

C) The birds are in the sky.

6 ve 7. soruları verilen görsellere göre cevaplayınız.

**6.**

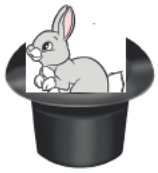

"The rabbit is ..... the hat."

A) under B) in C) on

**7.**

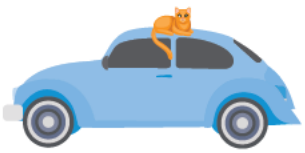

"The cat is ..... the car."

A) in B) under C) on

EDİTÖR YAYINEVİ

**TÜM KİTAP İÇERİKLERİ BURADA!**

Tüm kitap içeriklerine ve akıllı tahta içeriklerine ulaşmak için
"**Editör Data**" uygulamasını indirin.
(Telefonunuzun kamerasını açıp karekodu okutunuz)

Download on the App Store

Google play

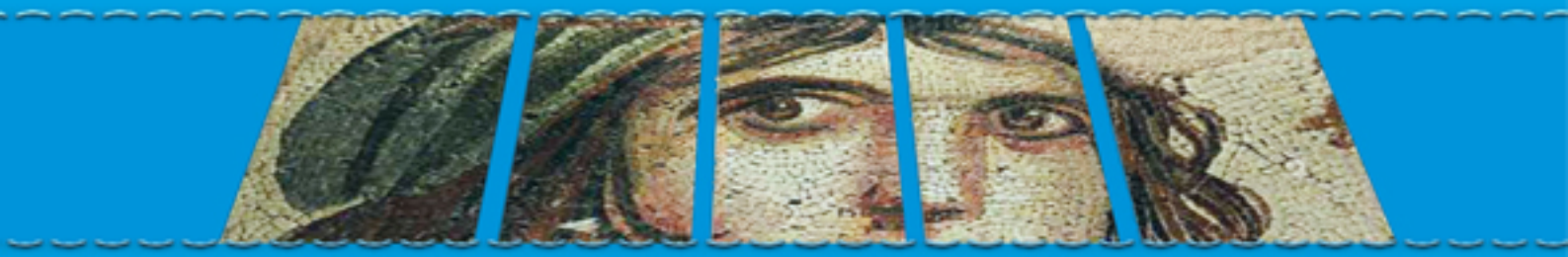

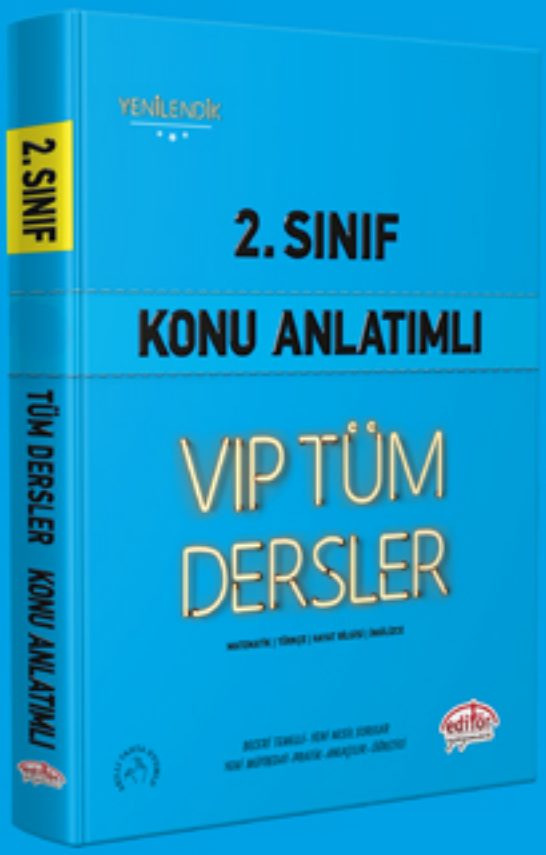


İvedik Organize Sanayi Matbaacılar Sitesi
1518 Sok. Mat-Sit İş Merkezi No.:2/20
Yenimahalle / ANKARA
Telefon: 0 312 384 20 33 | WhatsApp: 0 505 925 57 81
Belgegeçer: 0312 342 23 58
www.editoryayinevi.com | bilgi@editoryayinevi.com

ISBN 978-605-280-295-3
9 786052 802953